CONTENANCE	Séquence 2	Séance 1
GS	FEUILLE DE GROUPE	

Pour chaque paire de récipients, lequel peut contenir le plus d'eau ?

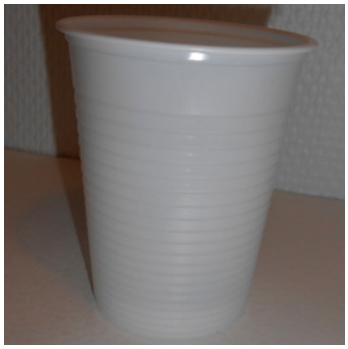	☐	☐	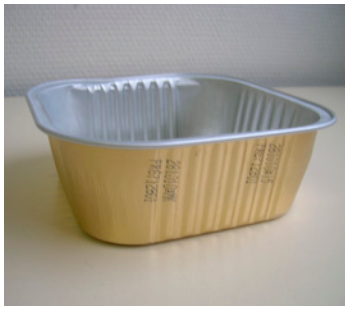
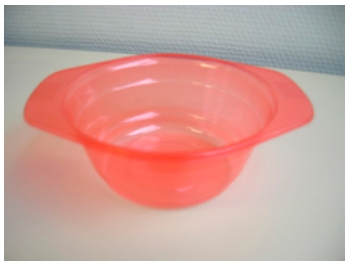	☐	☐	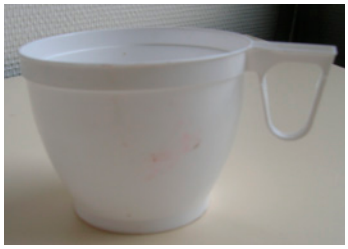
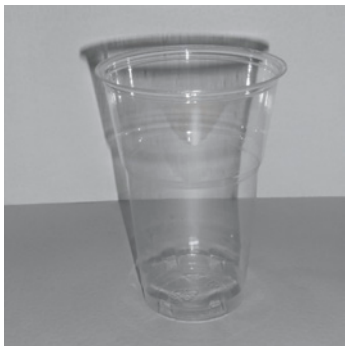	☐	☐	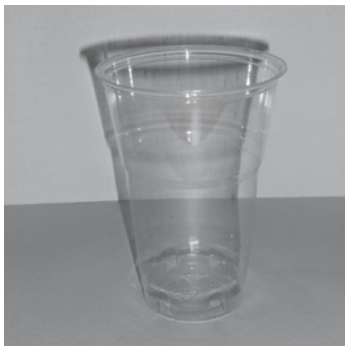
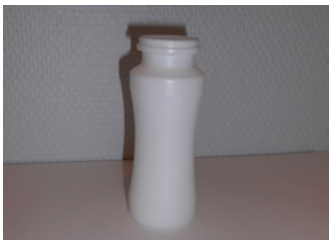	☐	☐	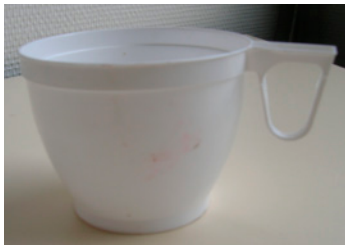